»Tauschbörse Unterricht«, www.tb-u.de (Bitte beim Ausdruck unbedingt die Option 'Seitengröße' deaktivieren!!!)

© 2010 A. Bergkemper

Welcher der Zahlenstrahlen stellt die Zahl 17 dar ?

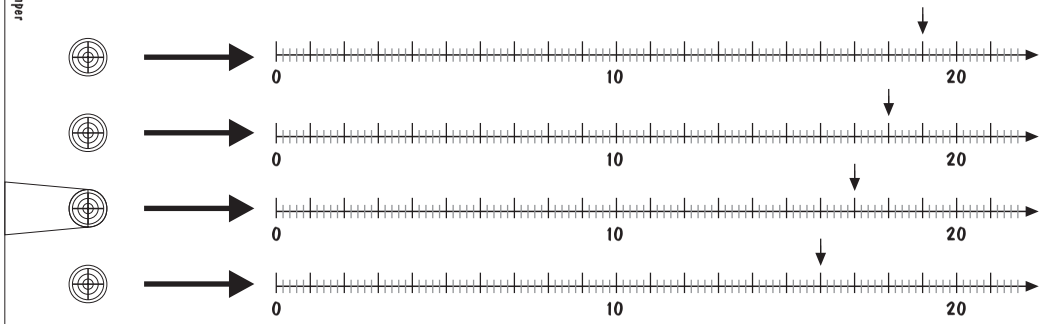

© 2010 A. Bergkemper

Auf welchem Zahlenstrahl ist die Zahl 85 markiert ?

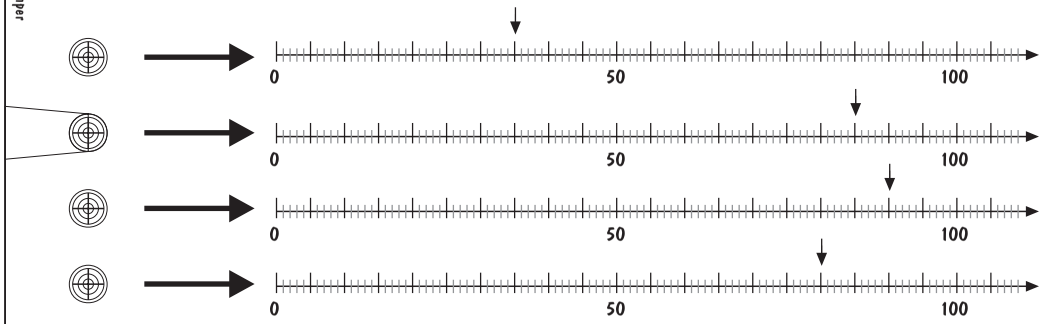

© 2010 A. Bergkemper

Welcher der Zahlenstrahlen stellt die Zahl 13 dar ?

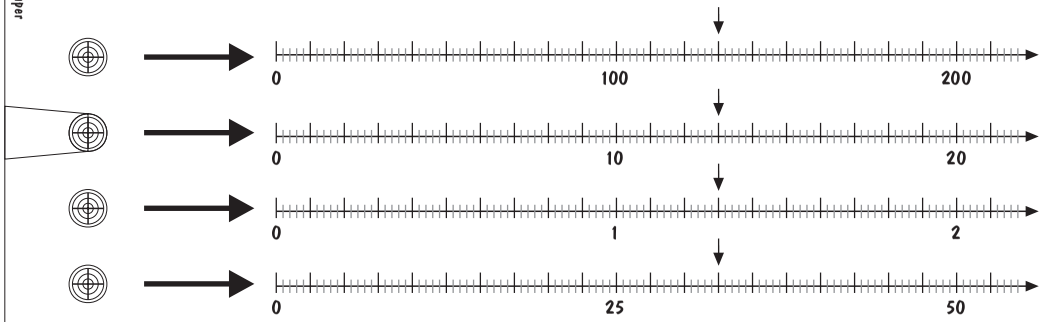

© 2010 A. Bergkemper

Bei welchem Zahlenstrahl zeigt der Pfeil auf die Zahl 170 ?

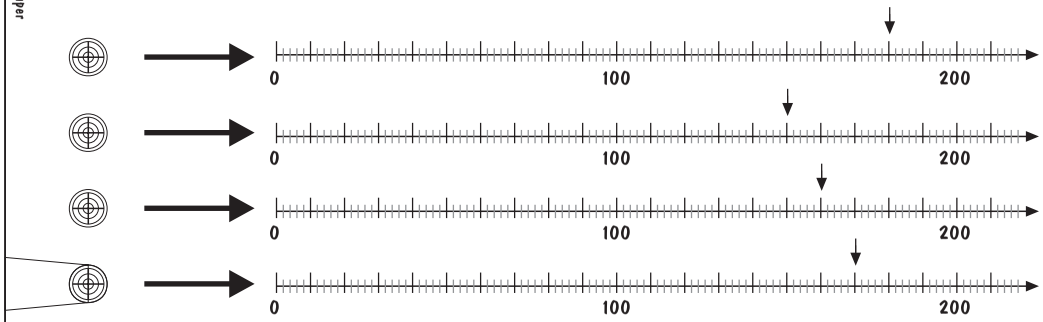

© 2010 A. Bergkemper

Finde den Zahlenstrahl, auf dem die Zahl 47 angezeigt wird ?

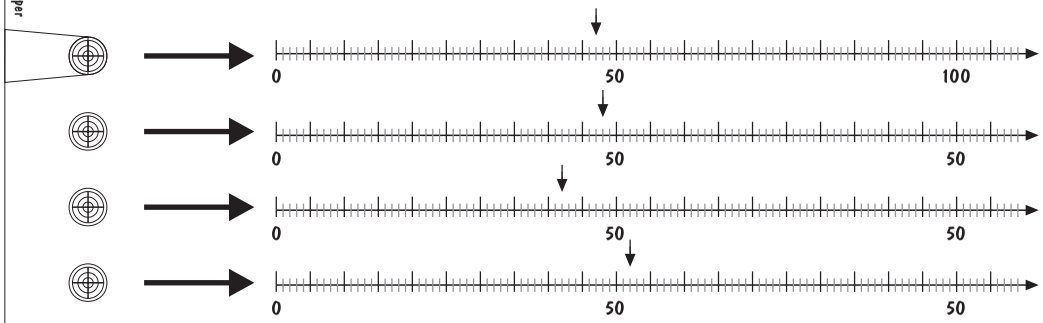

© 2010 A. Bergkemper

Auf welchem Zahlenstrahl ist die 22 markiert ?

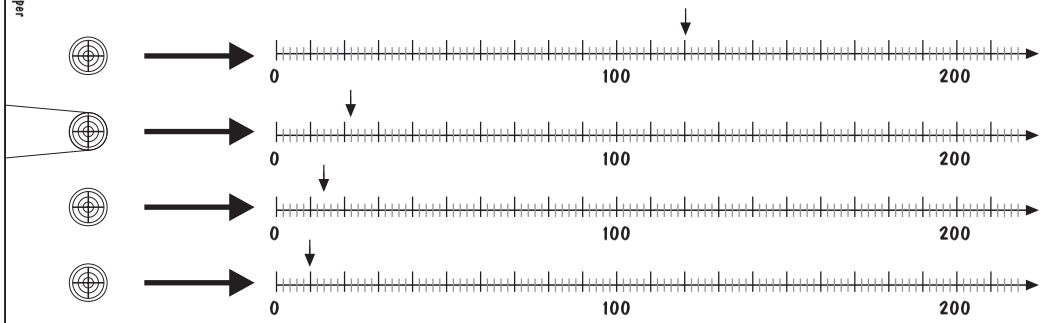

»Tauschbörse Unterricht«, www.tb-u.de (Bitte beim Ausdruck unbedingt die Option 'Seitengröße' deaktivieren!!!)

© 2010 A. Bergkemper

Welcher der Zahlenstrahlen stellt die Zahl 18 dar ?

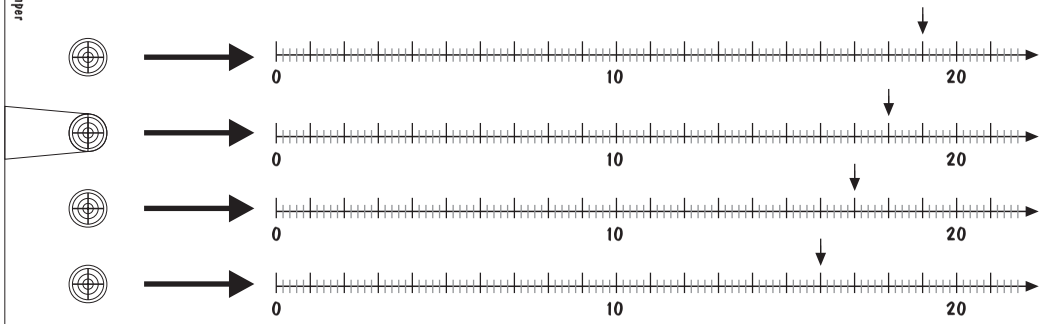

© 2010 A. Bergkemper

Auf welchem Zahlenstrahl ist die Zahl 80 markiert ?

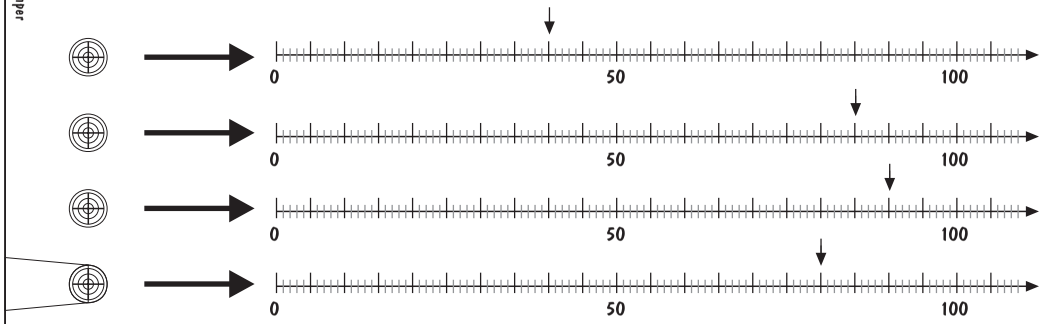

© 2010 A. Bergkemper

Welcher der Zahlenstrahlen stellt die Zahl 140 dar ?

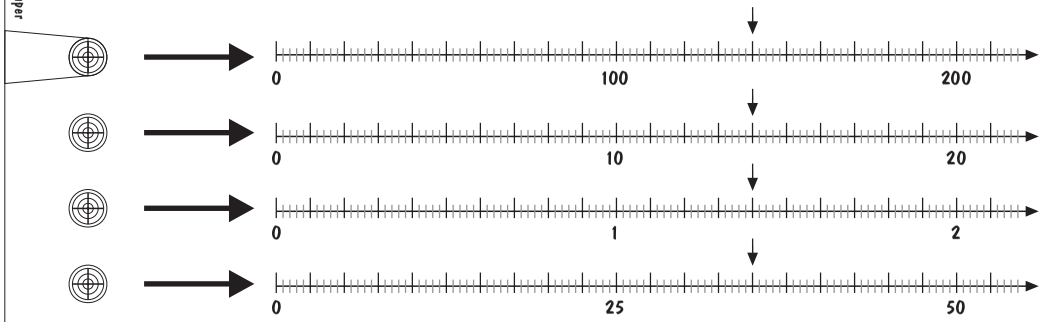

© 2010 A. Bergkemper

Bei welchem Zahlenstrahl zeigt der Pfeil auf die Zahl 180 ?

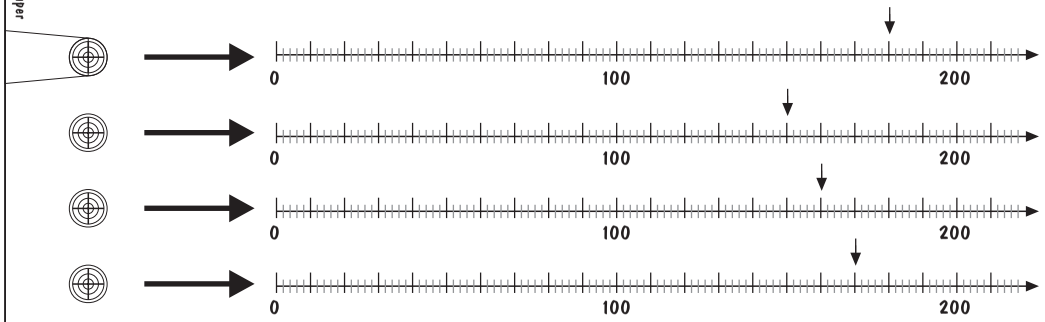

© 2010 A. Bergkemper

Finde den Zahlenstrahl, auf dem die Zahl 42 angezeigt wird ?

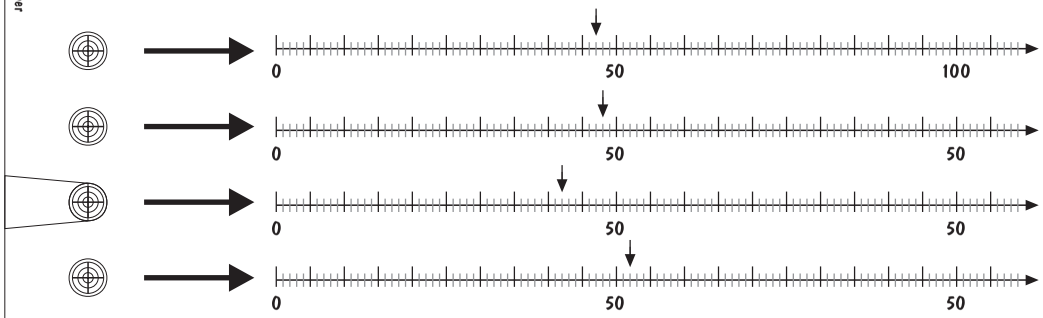

© 2010 A. Bergkemper

Auf welchem Zahlenstrahl ist die 10 markiert ?

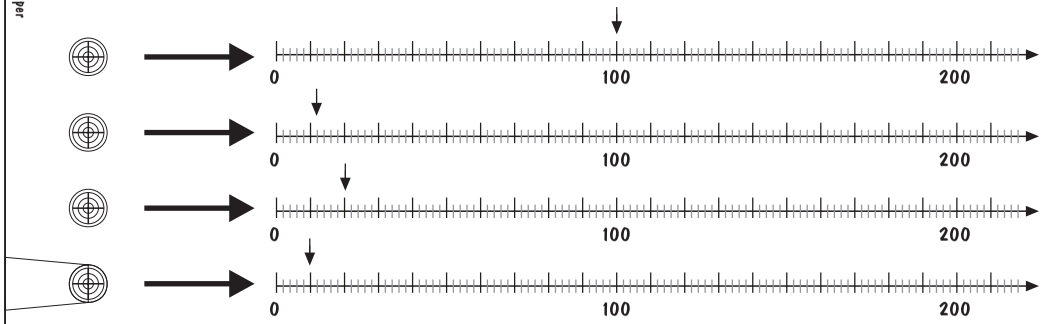

»Tauschbörse Unterricht«, www.tb-u.de (Bitte beim Ausdruck unbedingt die Option 'Seitengröße' deaktivieren!!!)

© 2010 A. Bergkemper

Welcher der Zahlenstrahlen stellt die Zahl 100 dar ?

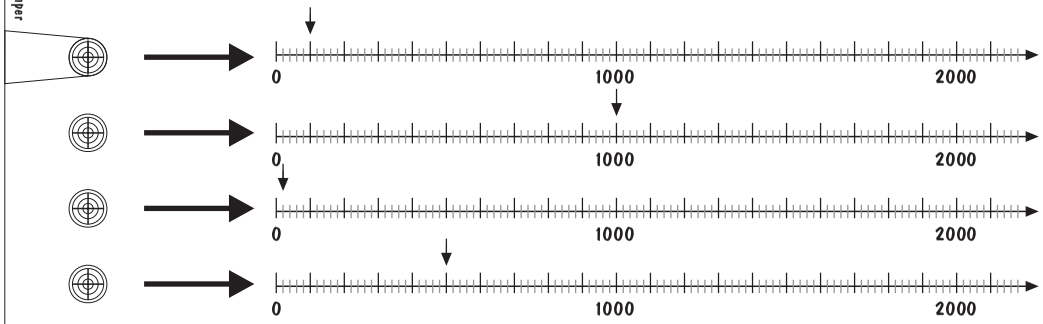

© 2010 A. Bergkemper

Welcher der Zahlenstrahlen stellt die Zahl 9 dar ?

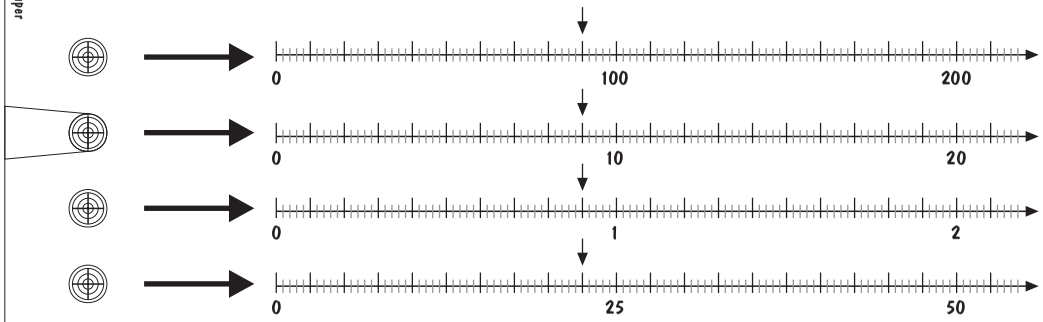

© 2010 A. Bergkemper

Finde den Zahlenstrahl, auf dem die Zahl 74 angezeigt wird ?

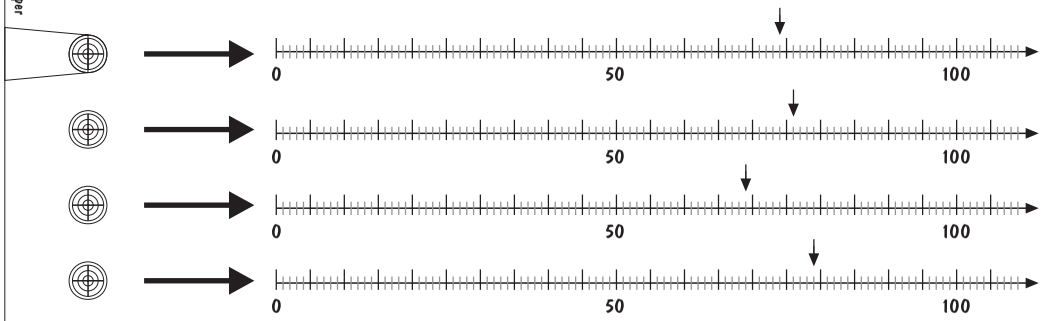

© 2010 A. Bergkemper

Auf welchem Zahlenstrahl ist die Zahl 80 markiert ?

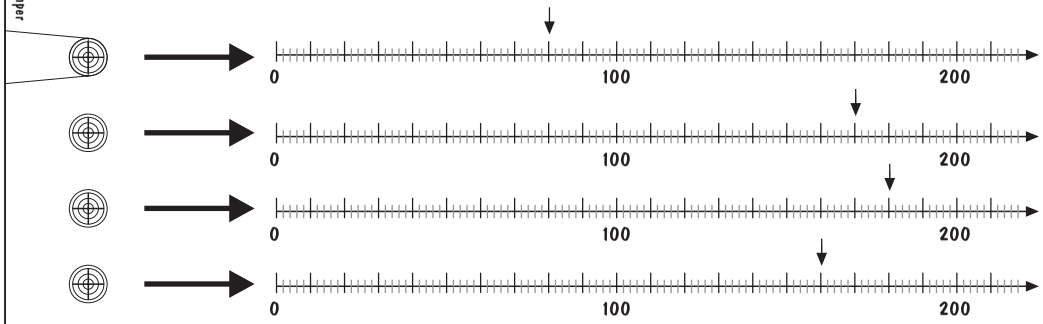

© 2010 A. Bergkemper

Bei welchem Zahlenstrahl zeigt der Pfeil auf die Zahl 160 ?

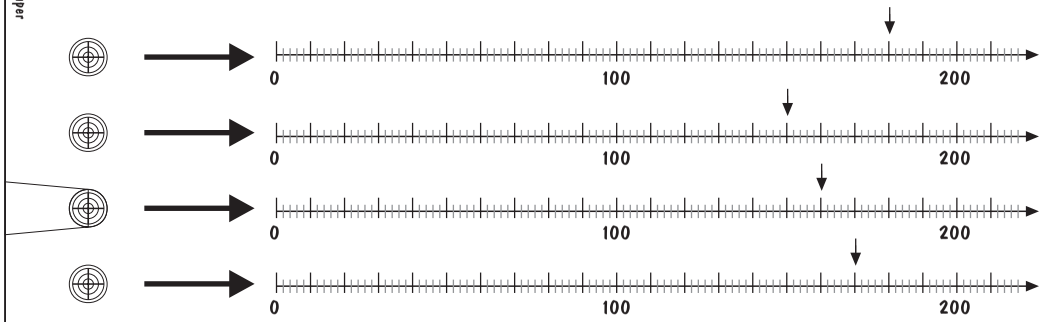

© 2010 A. Bergkemper

Auf welchem Zahlenstrahl ist die 22 markiert ?

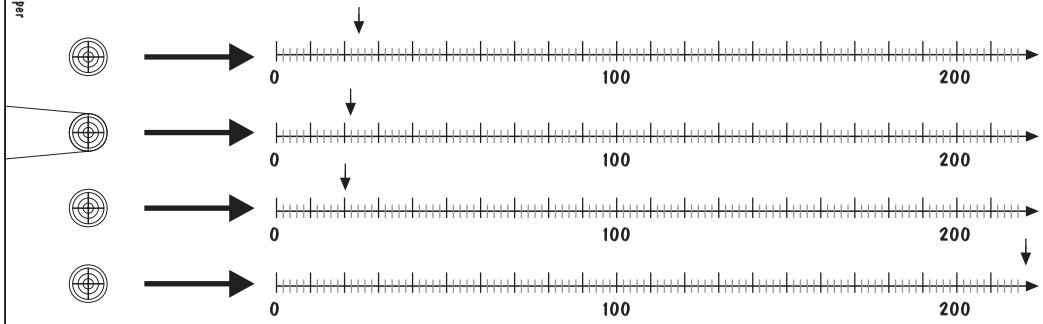