Dezimalbrüche

Wandle die gegebenen Brüche in Dezimalbrüche um und ordne die Puzzleteile wie im vorgegebenen Schema an !

1. $\frac{30}{60}$
2. $\frac{2}{8}$
3. $\frac{1}{50}$
4. $\frac{6}{20}$
5. $\frac{4}{5}$
6. $\frac{5}{8}$
7. $\frac{3}{5}$
8. $\frac{19}{20}$
9. $\frac{2}{5}$
10. $\frac{2}{40}$
11. $\frac{3}{8}$
12. $\frac{6}{200}$
13. $\frac{7}{50}$
14. $\frac{6}{8}$
15. $\frac{14}{16}$

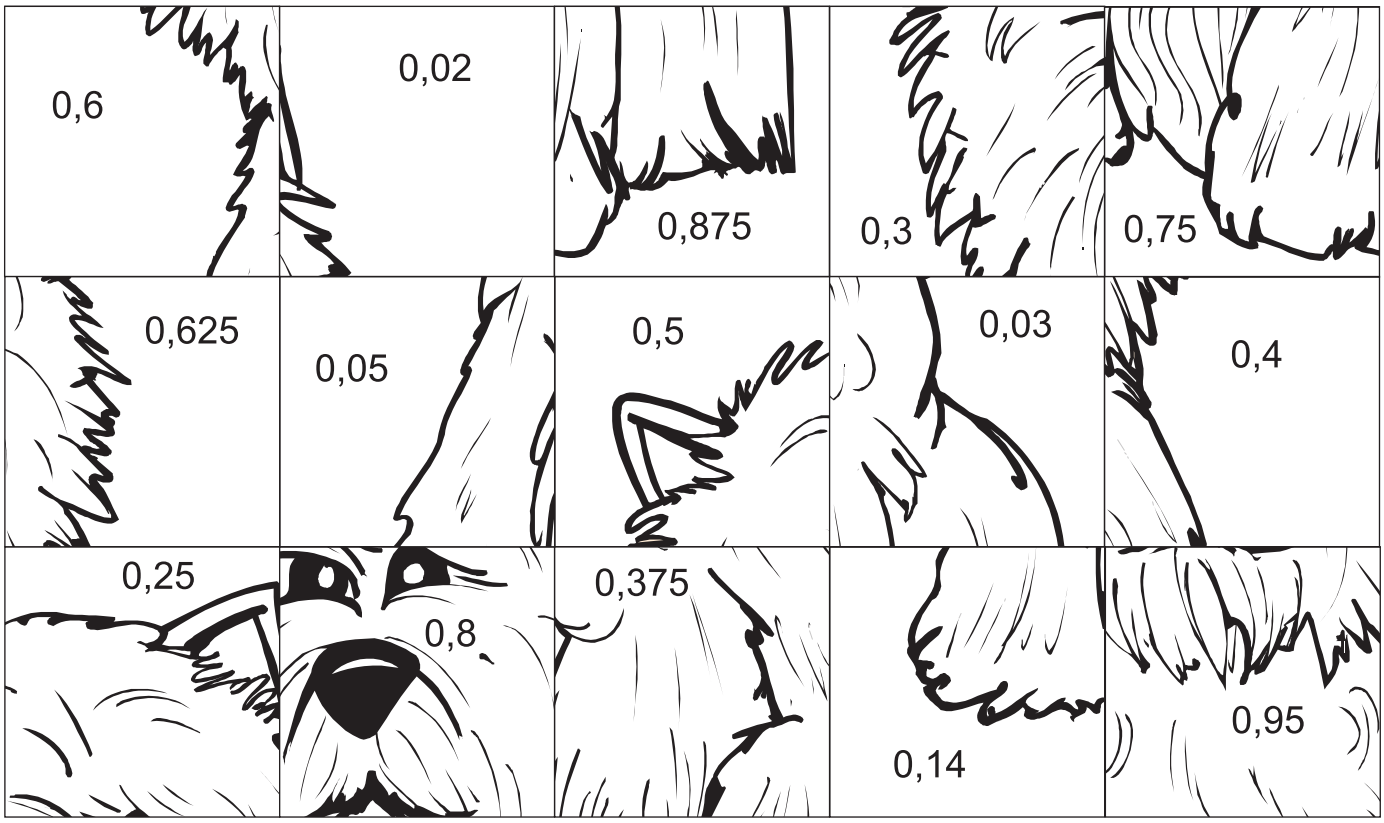

1	2	3
4	5	6
7	8	9
10	11	12
13	14	15

Lösung:

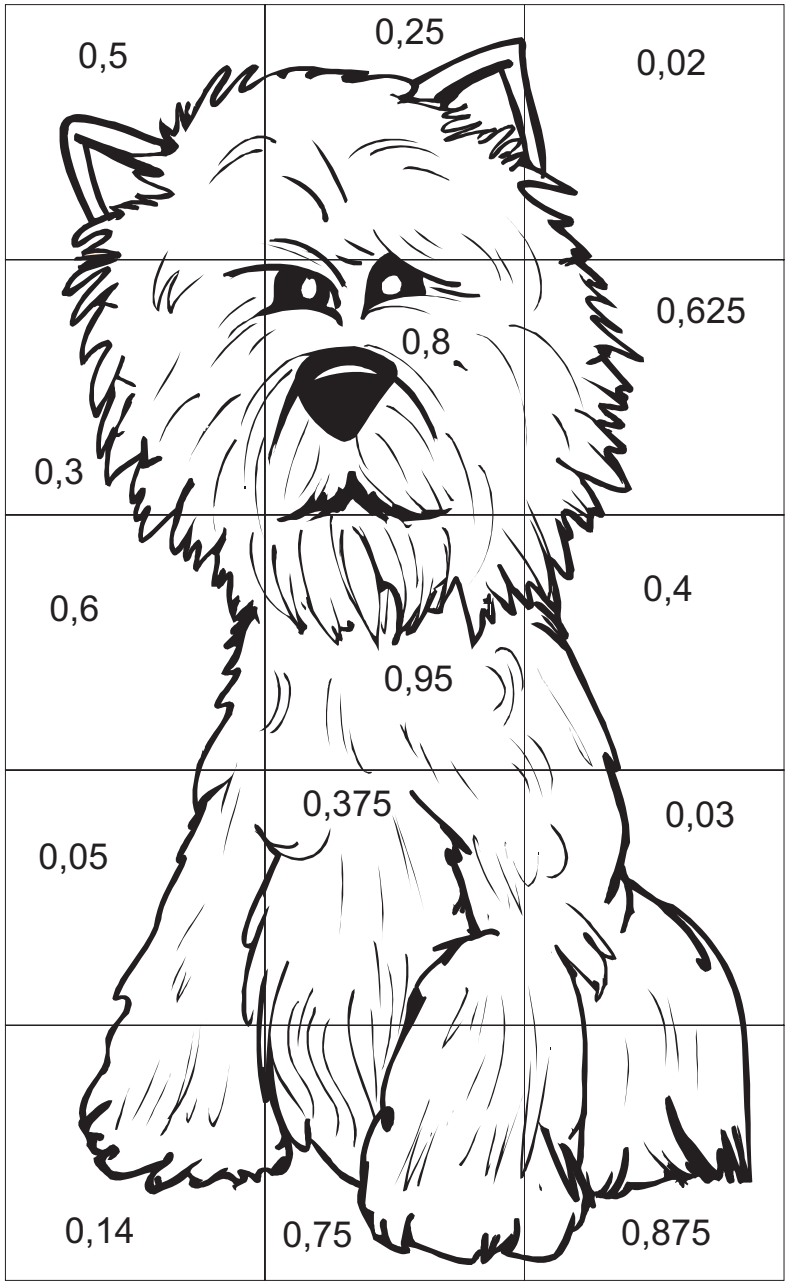

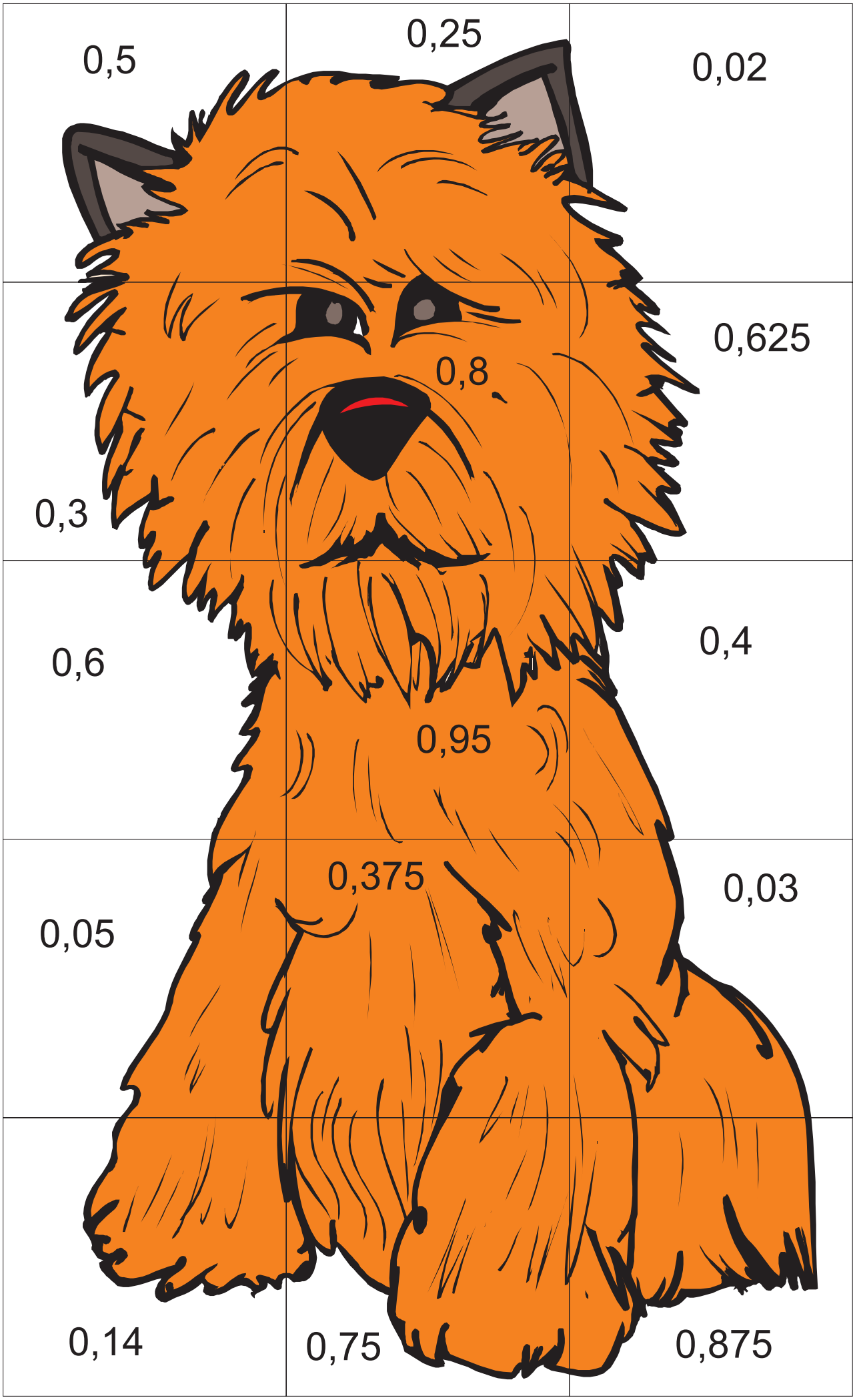

zum laminieren: